Prénom : _____

La Suisse

Généralités

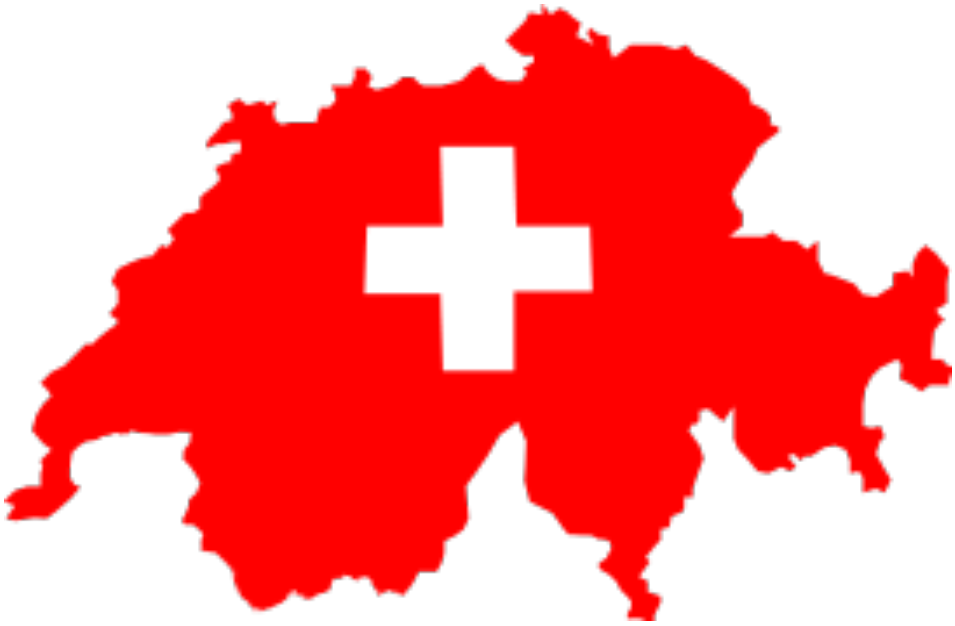

Objectifs :

- Reconnaître et repérer le pays sur une carte (ex.1)
- Connaître ses pays limitrophes (ex.1)
- Repérer Nyon et Berne sur une carte (ex.2)
- Connaître la superficie et le nombre d'habitants (ex.3 et 4)
- Connaître les 4 langues officielles, leur proportion et leur répartition sur la carte (ex.5, 6 et 7)
- Connaître et savoir placer les 3 régions naturelles (ex.9)
- Connaître des informations générales sur la Suisse (ex.10)
- Reconnaître le blason des 6 cantons romands (ex. 11)
- Savoir placer les 26 cantons sur une carte (ex.12)

1)

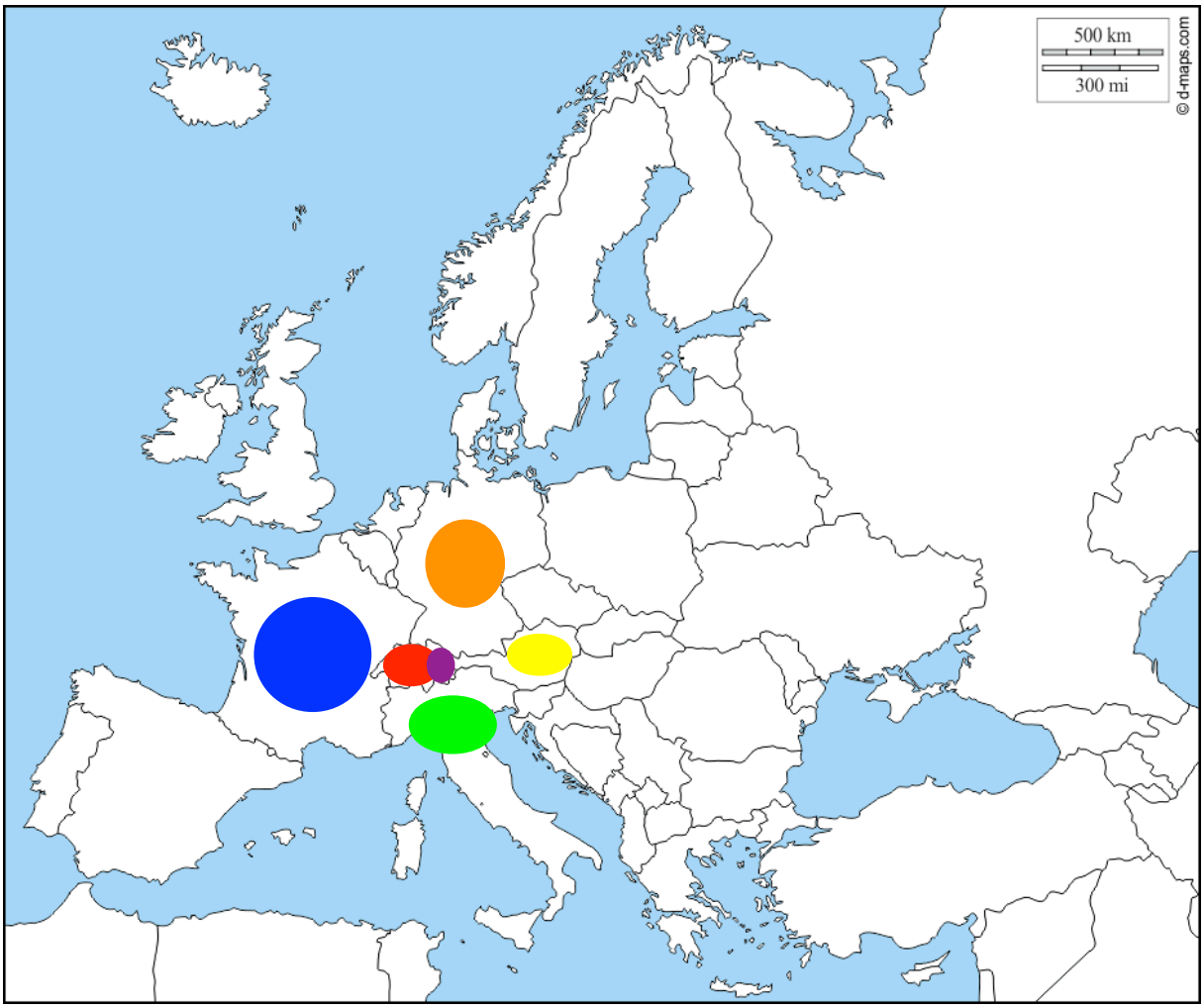

Voici une carte de l'Europe. Observe-la et identifie la Suisse en la coloriant en rouge.

Comment s'appellent les 5 pays voisins de la Suisse ? Donne leur nom, puis colorie-les sur la carte de la couleur indiquée.

- France (en bleu)
- Italie (en vert)
- Autriche (en jaune)
- Allemand (en orange)
- Liechtenstein (en violet)

2)

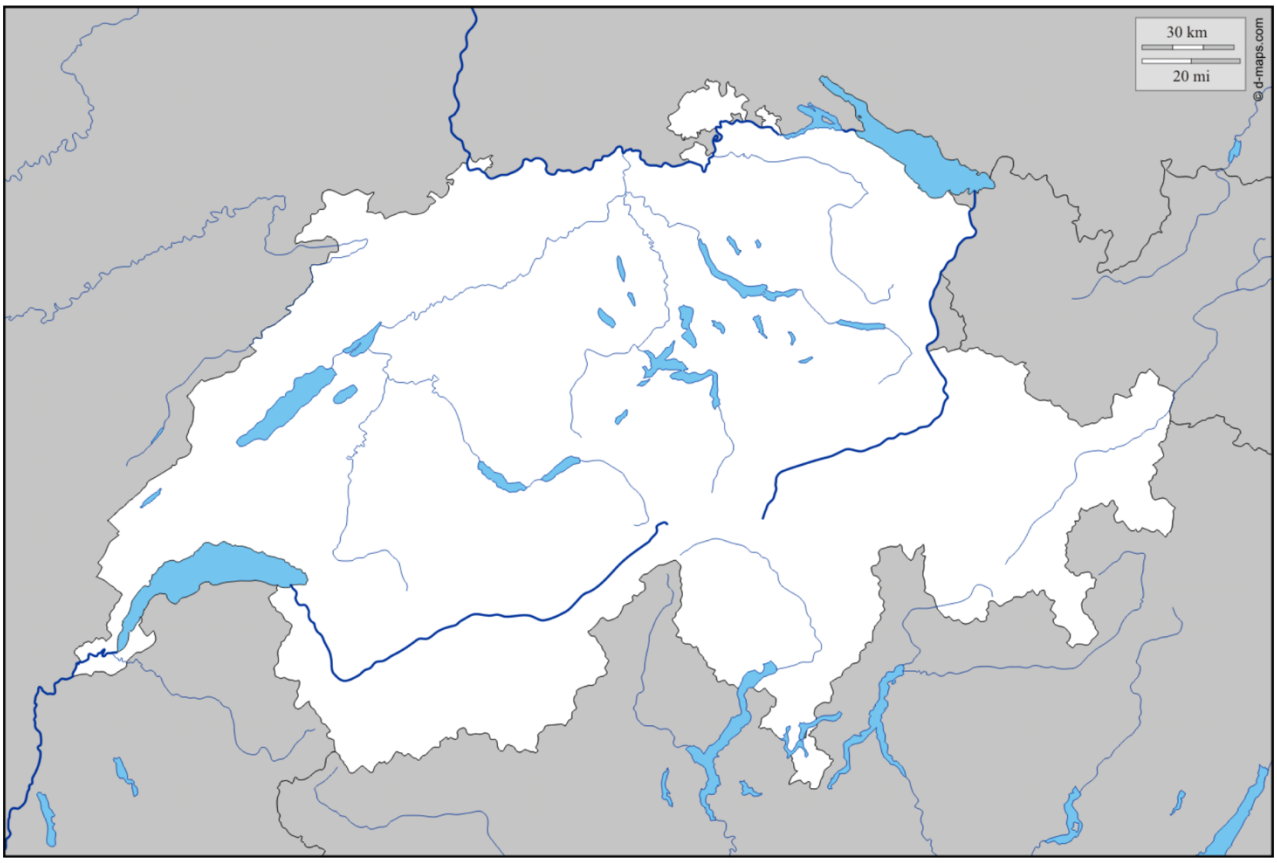

Voici une carte de la Suisse. Observe-la, puis :

- Indique par un point rouge où se trouve Nyon
- Indique par un point vert où se trouve la capitale

Comment s'appelle cette capitale ? **Berne**

3) Quelle est la surface de la Suisse ? Entoure la bonne réponse.

À titre de comparaison, la France fait environ 650'000km2.

41'000km2 100'000km2 400'000km2

4) Combien y a-t-il d'habitants en Suisse aujourd'hui ? Entoure la bonne réponse.

À titre de comparaison, la France a environ 65'000'000 habitants.

~43'000'000 d'habitants ~9'000'000 d'habitants ~21'000'000 d'habitants

5) La Suisse est un pays particulier qui possède quatre langues nationales. Lesquelles ?

français, allemand, italien, romanche

6) Comment nomme-t-on les personnes parlant chacune de ces langues ?

Langue	Nom des personnes parlant la langue
français	francophones
allemand	germanophones
italien	italophones
romanche	romanchophone

7)

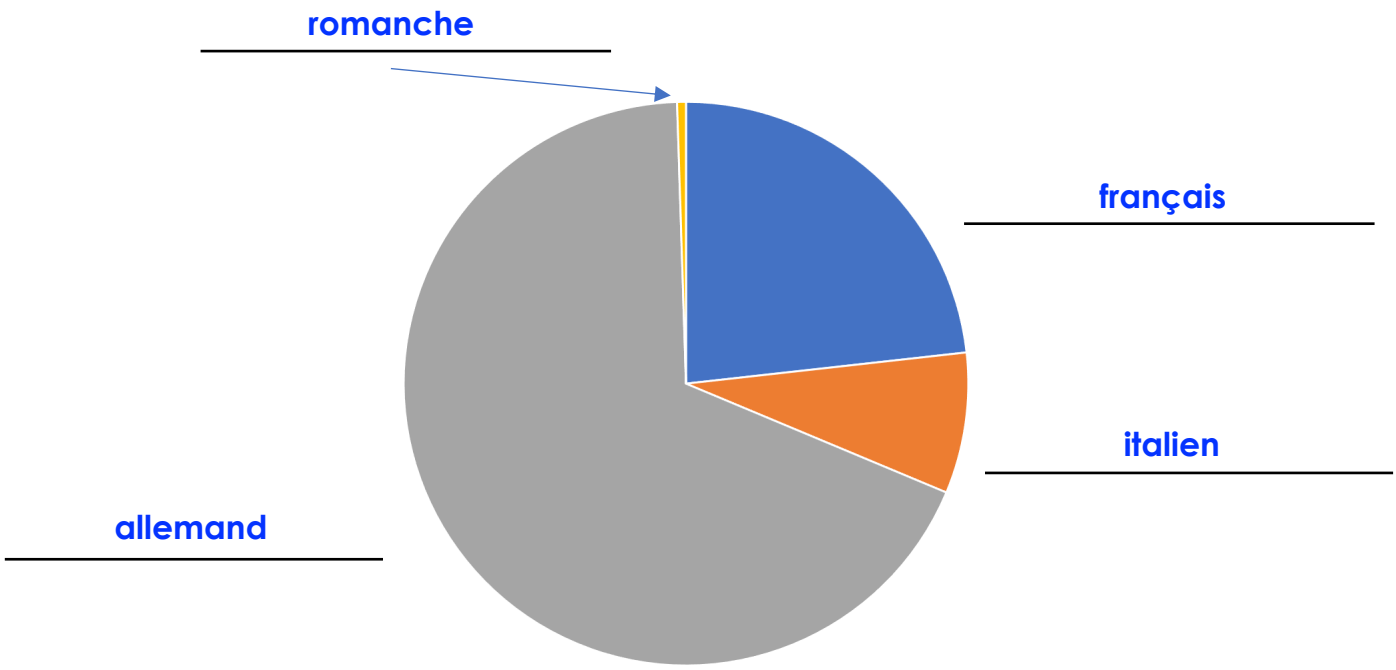

Voici un graphique qui montre la proportion des quatre langues nationales. Quelle partie représente chacune de ces langues ?

8)

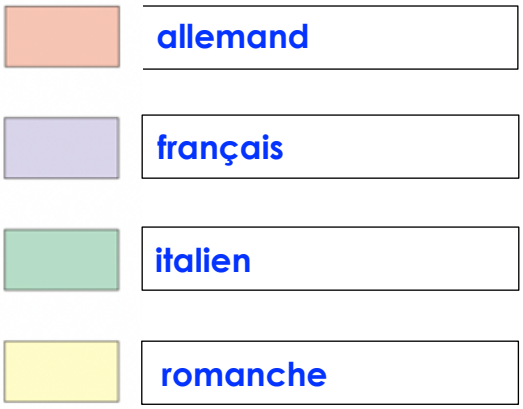

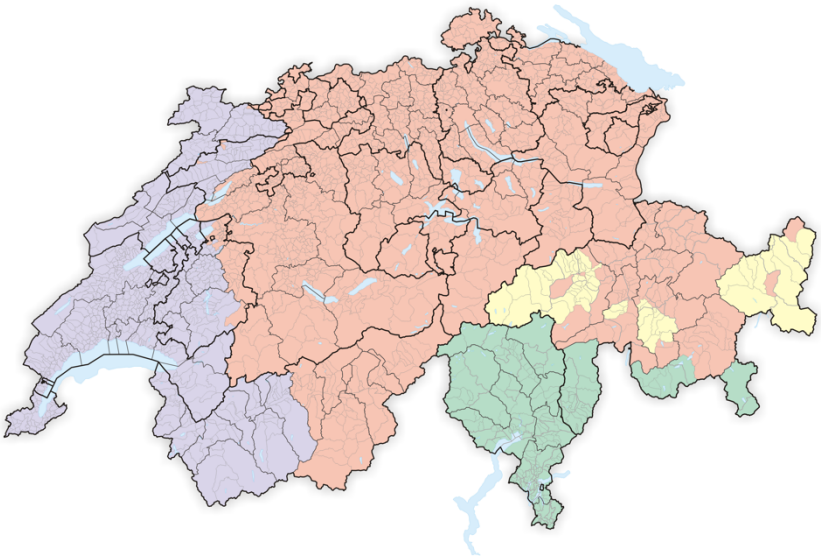

Quelle langue est parlée dans chacune de ces régions ?

9)

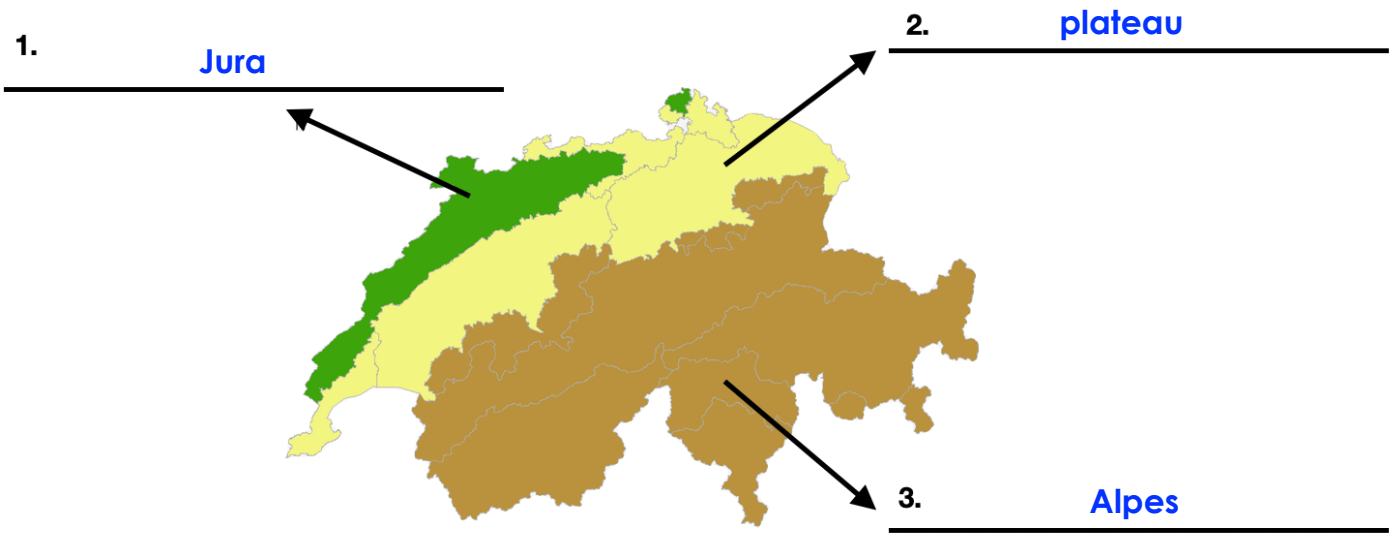

En plus d'être séparée par les langues, la Suisse est également découpée en trois grandes régions naturelles. Sur la carte ci-dessous, indique le nom de ces trois régions.

(Livre p.4-5)

10) Lis et complète le texte ci-dessous.

La Suisse, aussi appelée Confédération helvétique, a été fondée en 1291. À cette époque, seulement trois cantons en faisaient partie : Uri, Schwytz et Nidwald. Ces trois cantons fondateurs ont ensuite dans un premier temps été rejoints par d'autres régions germanophones, puis par des régions francophones et italophones qui devinrent chacune de nouveaux cantons. Aujourd'hui, elle possède 26 cantons.

11)

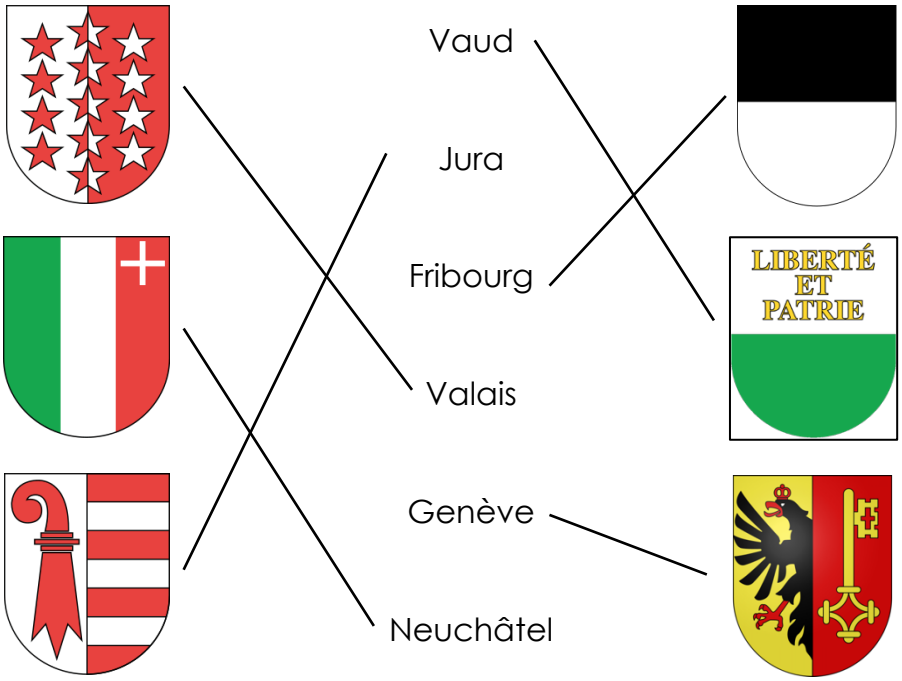

Relie les cantons romands avec les blasons qui leur correspondent.

12)

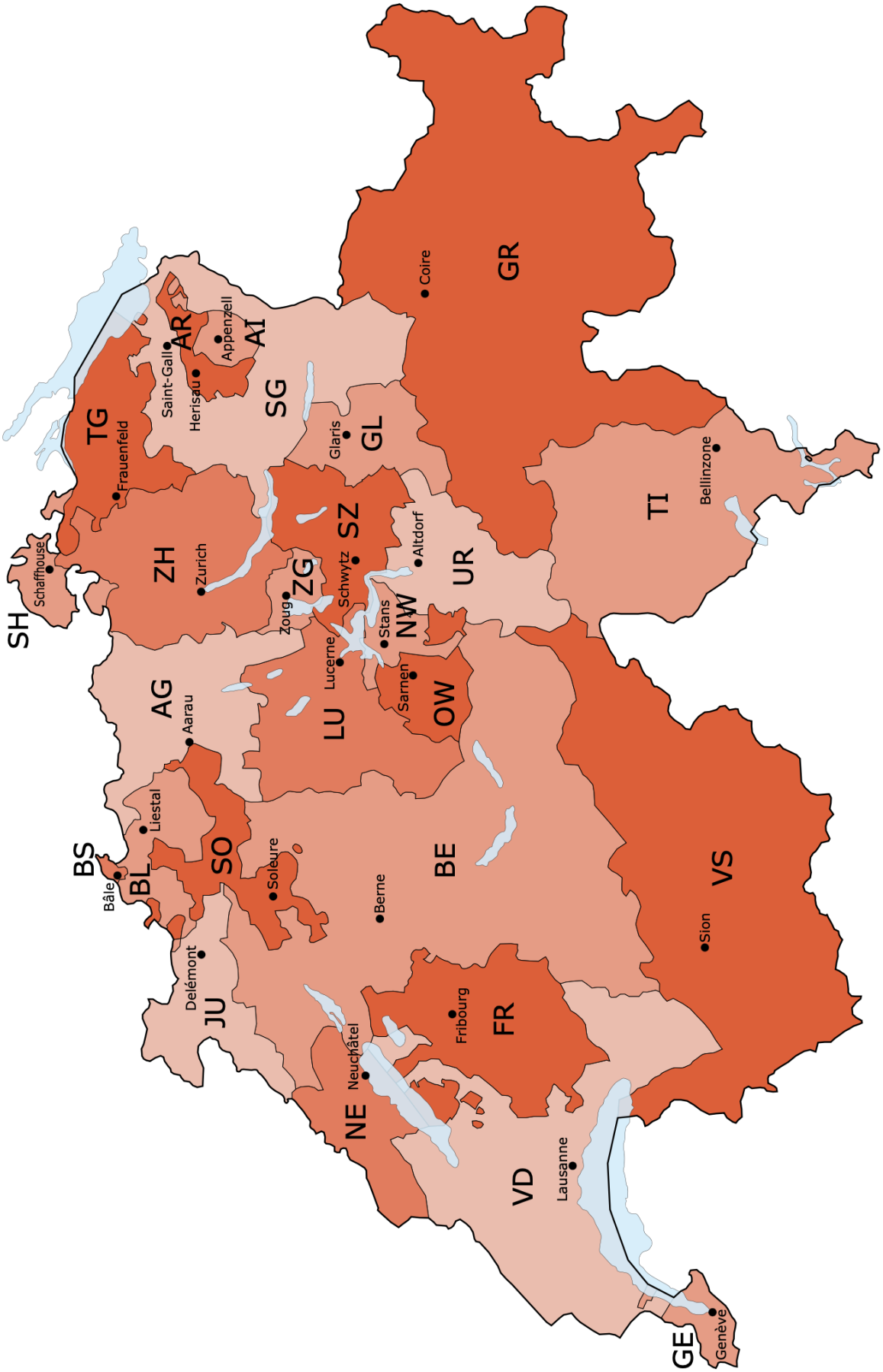

Carte des cantons